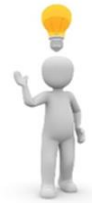

Lösungstipps zur Flächenberechnung

Bei folgendem Aufgabentyp: *„Berechnen Sie den Flächeninhalt der Figur……“*, können Sie das Folgende machen:

a)

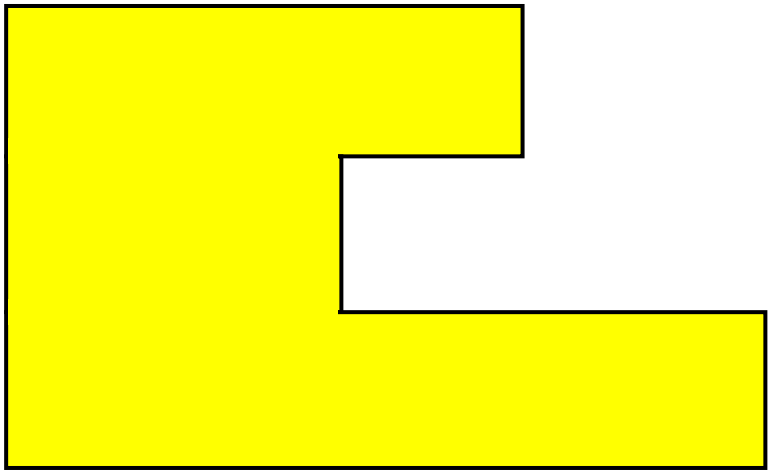

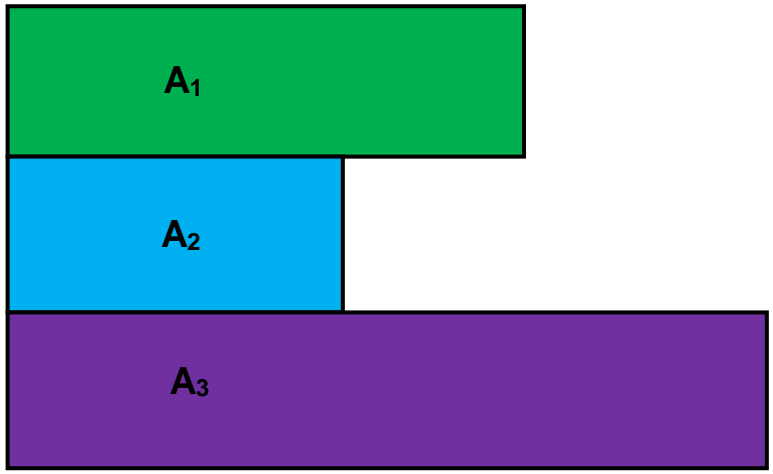

Zerlegen:

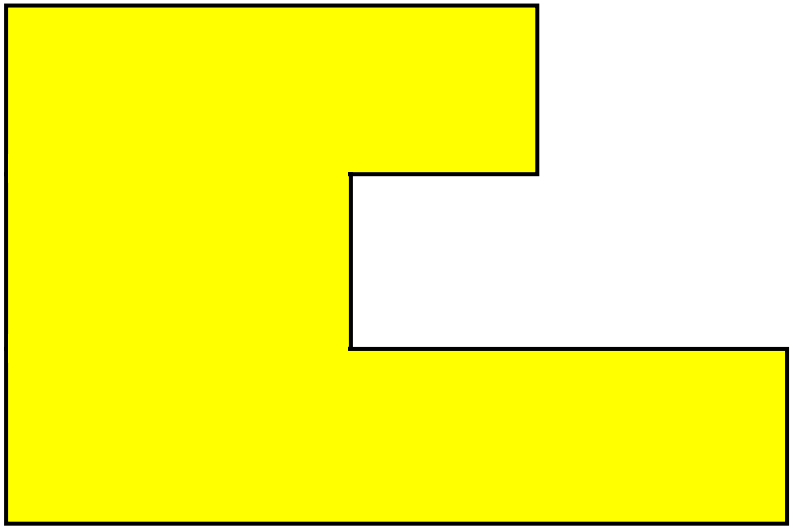

Daraus ergibt sich für den Flächeninhalt der Figur:

$$A = A_1 + A_2 + A_3$$

b)

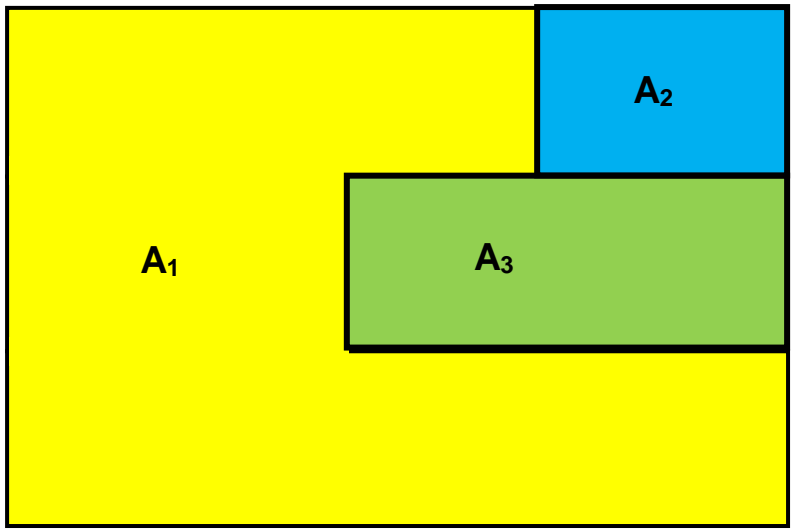

Ergänzen

Daraus ergibt sich für den Flächeninhalt der Figur:

$$A = A_1 - A_2 - A_3$$